www.konkur.in

کد کنترل

808

A

808A

«علم و تحقیق، کلید پیشرفت کشور است.»
مقام معظم رهبری

جمهوری اسلامی ایران
وزارت علوم، تحقیقات و فنّاوری
سازمان سنجش آموزش کشور

عصر پنج‌شنبه
۱۴۰۳/۱۲/۰۲

دفترچه شماره ۳ از ۳

آزمون ورودی دوره‌های دکتری (نیمه‌متمرکز) ـ سال ۱۴۰۴
علوم اجتماعی (کد ۲۱۲۵)

تعداد سؤال: ۱۶۰ سؤال — مدت‌زمان پاسخگویی: ۱۰۵ دقیقه

عنوان مواد امتحانی، تعداد و شماره سؤال‌ها

ردیف	مواد امتحانی	تعداد سؤال	از شماره	تا شماره
۱	جامعه‌شناسی توسعه ـ جامعه‌شناسی ادبیات ـ بررسی مسائل اجتماعی ایران ـ جامعه‌شناسی روستایی ـ جامعه‌شناسی سیاسی	۲۵	۱	۲۵
۲	روش‌های مقدماتی تحلیل جمعیت	۲۵	۲۶	۵۰
۳	نظریه‌های جامعه‌شناسی ـ آمار و روش تحقیق پیشرفته (کمّی و کیفی)	۵۵	۵۱	۱۰۵
۴	باروری و مرگ‌ومیر ـ روش تحقیق و آمار	۵۵	۱۰۶	۱۶۰

این آزمون نمره منفی دارد.

استفاده از ماشین‌حساب مجاز نیست.

حق چاپ، تکثیر و انتشار سؤالات به هر روش (الکترونیکی و...) پس از برگزاری آزمون، برای تمامی اشخاص حقیقی و حقوقی تنها با مجوز این سازمان مجاز می‌باشد و با متخلفین برابر مقررات رفتار می‌شود.

Telegram: @uni_k

www.konkur.in

* داوطلب گرامی، عدم درج مشخصات و امضا در مندرجات کادر زیر، به‌منزله عدم حضور شما در جلسه آزمون است.

اینجانب ..... با شماره داوطلبی ..... با آگاهی کامل، یکسان‌بودن شماره صندلی خود با شماره داوطلبی مندرج در بالای کارت ورود به جلسه، بالای پاسخ‌نامه و دفترچه سؤالات، نوع و کدکنترل درج‌شده بر روی جلد دفترچه سؤالات و پایین پاسخ‌نامه‌ام را تأیید می‌نمایم.

امضا:

جامعه‌شناسی توسعه ـ جامعه‌شناسی ادبیات ـ بررسی مسائل اجتماعی ایران ـ جامعه‌شناسی روستایی ـ جامعه‌شناسی سیاسی:

۱- **سمیر امین، نظام‌های پیش‌سرمایه‌داری را مصداق کدام شیوه تولید می‌داند؟**

۱) خراج‌گذاری ۲) برده‌داری ۳) انحصاری ۴) کمونیستی

۲- **ای.اف. شوماخر، به طرح کدام‌یک از ایده‌های زیر مشهور است؟**

۱) تراژدی مشاع‌ها ۲) اقتصاد پابرهنگان

۳) انگیزه نیاز به پیشرفت ۴) تکنولوژی مناسب (متوسط)

۳- **سه شاخص اصلی که در سنجش «توسعه انسانی» درنظرگرفته می‌شود، کدام موارد هستند؟**

۱) فقر ـ شادزیستی ـ سرمایه اجتماعی ۲) مشارکت سیاسی ـ شرکت در انتخابات ـ فقر

۳) طول عمر ـ سطح دانش (آموزش) ـ معاش آبرومند ۴) نیروی انسانی ـ دانش بومی ـ هنجارهای معامله متقابل

۴- **کدام‌یک از اندیشمندان توسعه، بحث «روحیه کارفرمایی یا کارآفرینی» را مطرح کرده است؟**

۱) آمارتیا سن ۲) ژوزف شومپیتر ۳) گونار میردال ۴) دانیل لرنر

۵- **کدام مورد، علت اصلی توسعه‌نیافتگی جهان سوم، از نظر آرتور لوئیس است؟**

۱) استثمار و امپریالیسم فرهنگی ۲) فناوری ضعیف و غیرپیشران

۳) ساختار دوگانه معیشتی و سرمایه‌داری ۴) تأکید بر سنت‌های فرهنگی ایستا و غیرنوآور

۶- **ساختارگرایی از جهت عدم ارتباط نیت مؤلف به نقد ادبی، با کدام سبک اشتراک دارد؟**

۱) فرمالیسم ۲) تاریخ‌گرایی ۳) روایت‌شناسی ۴) اسطوره‌گرایی

۷- **کتاب «ادبیات و رابطه‌اش با نهادهای اجتماعی»، اثر چه کسی است؟**

۱) تی.اس الیوت ۲) مادام دو ستال ۳) کنت کلارک ۴) ویکتور هوگو

۸- **از نظر گلدمن، مهم‌ترین واحد در بررسی جامعه‌شناسی آثار ادبی برجسته، کدام مورد است؟**

۱) نژاد ۲) فرد ۳) طبقه ۴) جامعه

۹- **کدام مورد، مصرف ادبی کتاب است؟**

۱) خرید جهت پرستیژ اجتماعی ۲) خواندن برای کسب لذت

۳) خواندن جهت کسب فرهنگ ۴) کتاب‌درمانی

۱۰- **شخصیت اساسی رمان از نظر گلدمن، چه کسی است؟**

۱) فرد آرمانی ۲) شخصیت اجتماعی ۳) شخصیت فردگرا ۴) قهرمان پروبلماتیک

۱۱- **دیدگاه لیبرال‌ها در مورد دلیل اصلی نابرابری اجتماعی چیست؟**

۱) مداخلات دولت ۲) تفاوت‌های فرهنگی

۳) پیش‌داوری و تبعیض ۴) سودجویی بخش خصوصی

Telegram: @uni_k

www.konkur.in

۱۲- **کدام مورد، درخصوص مسئله بی‌خانمانی درست است؟**

۱) اکثر بی‌خانمان‌ها شدیداً کار می‌کنند.
۲) بی‌خانمانی، اساساً مسئله‌ای شهری است.
۳) بی‌خانمان‌ها، لزوماً فقیرترین فقرا نیستند.
۴) بی‌خانمان‌ها به حمایت اجتماعی دسترسی ندارند.

۱۳- **بی‌سازمانی اجتماعی از نظر کولی، به کدام معنا است؟**

۱) فروپاشی سنت‌ها
۲) مقابله مردم با هنجارهای موجود
۳) فقدان هنجارهای اجتماعی قدرتمند
۴) افول انگیزه‌های مردم در پذیرش هنجارهای موجود

۱۴- **کدام مورد، درخصوص پیرستیزی درست است؟**

۱) زنان به اندازه مردان، در معرض پیرستیزی هستند.
۲) پیش‌داوری و تبعیض علیه سالخوردگان است.
۳) اقدامات سازمان‌یافته خشونت‌بار علیه سالخوردگان است.
۴) رد درخواست استخدام یک سالخورده در دانشگاه، لزوماً پیرستیزی محسوب نمی‌شود.

۱۵- **انقلاب اطلاعات باعث کدام دگرگونی در کار و محیط کار شد؟**

۱) شروع تولید صنعتی پیشرو
۲) آغاز تحولات عظیم در بخش کشاورزی
۳) گسترش فناوری خط تولید فوردیستی
۴) آغاز صنعت‌زدایی و افول تولید صنعتی

۱۶- **طبق سرشماری ۱۳۹۵، میزان باسوادی در مناطق روستایی کشور، حدوداً چند درصد بوده است؟**

۱) ۴۵
۲) ۶۰
۳) ۸۰
۴) ۹۵

۱۷- **کدام مفهوم در حوزه جامعه‌شناسی روستایی، به لحاظ معنایی از سایر مفاهیم مجزا است؟**

۱) بنه
۲) آیش
۳) مزارعه
۴) صحرا (حراثه)

۱۸- **در دوران ارباب‌رعیتی، مساعده‌ای که در آغاز فصل زراعت به زارع داده می‌شد، چه نام داشت؟**

۱) تقاوی
۲) مراعی
۳) مزارعه
۴) مبایعه

۱۹- **منظور رابرت چمبرز از «سوگیری آمایشی» در بازدیدها و مطالعات روستایی چیست؟**

۱) کارگزاران توسعه روستایی عمدتاً موضوع موردعلاقه خود را مورد توجه قرار می‌دهند و به درک و فهم روستاییان و وقایع روستایی تمایل ندارند.
۲) روستاهایی که پولی در آنجا صرف شده یا پروژه‌ای در آنجا در دست اقدام است، بیشتر مورد بازدید قرار می‌گیرند.
۳) روستاهایی که در مسیر جاده آسفالت قرار دارند یا نزدیک به مراکز شهری هستند، بیشتر مورد بازدید قرار می‌گیرند.
۴) عمدتاً نخبگان، مردان و افراد باقدرت‌تر، مورد مراجعه کارگزاران توسعه روستایی قرار می‌گیرند.

۲۰- **نظام بهره‌برداری مشاع (تحت‌نظر هیئت‌های هفت‌نفره واگذاری زمین)، در کدام دوره شکل گرفت؟**

۱) مرحله اول اصلاحات ارضی پیش از انقلاب
۲) مرحله دوم اصلاحات ارضی پیش از انقلاب
۳) مشروطه
۴) بعد از انقلاب اسلامی

۲۱- **کدام نگرش نزد هابرماس و لاکلائو ـ موفه، نسبت به دموکراسی وضع اخیر جهان، مشترک است؟**

۱) تصور از جنبش‌های اجتماعی به‌مثابه یک نیروی مترقی در سیاست معاصر
۲) تلقی از جامعه به‌مثابه یک نظام توسعه‌یابنده و منفک از بازیگران اجتماعی
۳) باور به پیوند سطحی جنبش‌های اجتماعی با سیاست رسمی و ناتوانی آنها از جذب در فرایندهای سیاسی
۴) پذیرش وجود گروه‌های ذی‌نفع گوناگون در جامعه و نمایندگی سیاسی آنها توسط احزاب در نظام سرمایه‌داری

Telegram: @uni_k

www.konkur.in

۲۲- از نظر آلبرتو ملوچی، به‌کدام دلیل افراد به مشارکت در جنبش‌های اجتماعی ترغیب می‌شوند؟

۱) به آنها قدرت می‌دهد و امکان مشارکت آنها در فرایندهای رسمی سیاسی را فراهم می‌کند.

۲) به آنها امکان مبارزه بر سر تاریخمندی از طریق نزاع در سراسر حوزه اجتماعی را می‌دهد.

۳) به آنها معنی می‌دهد و به‌زعم خودشان، نیازهای شخصی‌شان را برآورده می‌کند.

۴) به آنها امکان درک ساخت عملی و گفتمانی و بازسازی مداوم دولت را می‌دهد.

۲۳- کدام مورد، بیانگر دیدگاه چارلز تیلی درخصوص ماهیت دولت در جوامع صنعتی مدرن است؟

۱) دولت به‌عنوان مهم‌ترین نماینده طبقات حاکم، به‌طور طبیعی، نگرشی کثرت‌گرایانه نسبت به گروه‌های ذی‌نفع در پیش می‌گیرد.

۲) دولت به‌عنوان قدرتمندترین بازیگر سیاسی، به‌طور گزینشی، جنبش‌های اجتماعی را براساس منافع نخبگان سرکوب یا تسهیل می‌کند.

۳) دولت در عصر پساصنعتی، هدفش حفظ فرمانروایی حاکم بر سرزمین و اتباع دولت از طریق تأمین رفاه‌جو و خوشبختی همگانی است.

۴) دولت در عصر صنعتی، قدرتش را از طریق متمرکز کردن ابزار اداری در دستان یک پادشاه مطلقه به‌دست می‌آورد.

۲۴- کدام نظریه دموکراسی، به سیاست فرهنگی توجه دارد؟

۱) رادیکال لاکلائو و موفه ۲) مشورتی هابرماس ۳) جهانی هلد ۴) نمایندگی وبر

۲۵- از نظر کلاوس اوفه، به‌کدام دلیل، جوامع پیچیده، دولت‌های ضعیفی دارند؟

۱) فقدان همبستگی اجتماعی ۲) غیردولتی شدن نظام سیاسی

۳) کالایی نشدن نیازهای اجتماعی ۴) استقلال سیاسی دولت

روش‌های مقدماتی تحلیل جمعیت:

۲۶- اولین جدول عمر را چه‌کسی ساخت؟

۱) ادموند هالی ۲) جان گرانت ۳) آلفرد لوتکا ۴) ویلیام پتی

۲۷- اولین و مهم‌ترین گام در ساخت جدول عمر، کدام مورد است؟

۱) محاسبه امید زندگی ۲) محاسبه احتمال بقا

۳) محاسبه تعداد سال‌های عمرشده ۴) تبدیل نرخ مرکزی مرگ به احتمال مرگ

۲۸- از روش گریویل، برای محاسبه کدام مؤلفه جدول عمر استفاده می‌شود؟

۱) ${}_nl_x$ ۲) ${}_nL_x$

۳) ${}_nP_x$ ۴) ${}_nq_x$

۲۹- کدام شاخص، متوسط سن یک زن در زمان تولد دخترش است؟

۱) میزان تجدیدنسل ناخالص ۲) میزان تجدیدنسل خالص

۳) میزان استانداردشدهٔ خام ولادت ۴) میانگین طول نسل

۳۰- مرگ‌ومیر جمعیت‌های مختلف را با استفاده از کدام مورد، با کمترین نگرانی درباره تأثیر ساختار سنی جمعیت می‌توان با هم مقایسه کرد؟

۱) میزان خام مرگ ۲) میزان‌های اختصاصی مرگ برحسب سن

۳) میزان مرگ برحسب علت ۴) مرگ‌ومیرهای درون‌زا

Telegram: @uni_k

www.konkur.in

۳۱- در یک جمعیت فرضی، میزان تجدیدنسل ناخالص (GRR) مساوی ۱/۰۵ است. با فرض نسبت جنسی در بدو تولد ۱۰۵، میزان باروری کل (TFR)، چند فرزند به ازای هر زن است؟

۱) ۲/۰۵ ۲) ۲/۰۴
۳) ۲/۱ ۴) ۲/۰

۳۲-

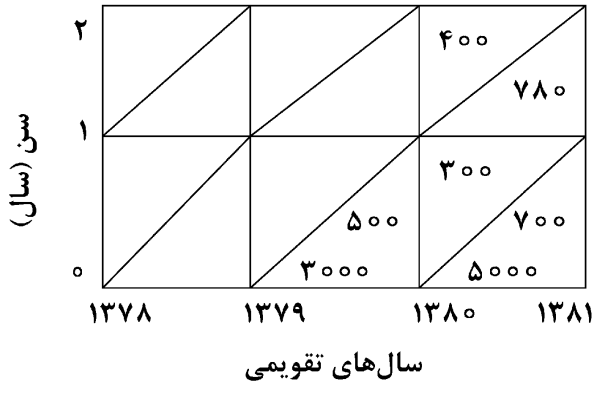

با درنظر گرفتن اطلاعات زیر، میزان مرگ‌ومیر اطفال (IMR) با روش کلاسیک برای سال ۱۳۸۰، چند در هزار است؟

۱) ۲۰۰
۲) ۲۶۶
۳) ۳۳۳
۴) ۱۶۰

۳۳- در جمعیت ایستا، کل جمعیت توسط چه شاخصی نشان داده می‌شود؟

۱) $_nL_x$ ۲) l_{x+n}
۳) T_0 ۴) T_x

۳۴- چنانچه در جمعیتی، مجموع میزان‌های باروری ویژه سنی (ASFR یا $_nf_x$) مساوی ۳۰۰ در هزار باشد، میزان باروری کل (TFR)، چند فرزند برای هر زن است؟

۱) ۱/۵ ۲) ۱/۹
۳) ۱/۷ ۴) ۳/۳

۳۵- اگر در جمعیتی، میزان رشد طبیعی سالانه جمعیت مساوی ۳ درصد و میزان رشد مطلق سالانه جمعیت ۳/۹ درصد در سال باشد، با میزان رشد طبیعی، پس از چند سال، حجم جمعیت دو برابر خواهد شد؟

۱) ۲۳/۳ ۲) ۲۰ ۳) ۱۸ ۴) ۱۷/۵

۳۶- براساس اطلاعات جدول زیر، شمار بازماندگان در گروه سنی ۸۰ سالگی و بالاتر کدام است؟

سن x تا x+n	$_nm_x$	$_nq_x$	l_x
...	...	...	...
۰ تا ۸۰ سالگی	۰/۰۹۱۷	۰/۳۷۳۰	۳۲۷۸۰
۸۰ سالگی و بالاتر	۰/۱۹۳۸		

۱) ۳۲۷۸۰
۲) ۲۰۵۵۳
۳) ۱۲۲۲۶
۴) ۶۳۵۳

۳۷- در یک جمعیت فرضی، در طول دوره ۲۰۲۰-۲۰۱۵، شمار موالید زنده به‌دنیاآمده و مرگ به‌ترتیب مساوی ۲۰۰۰۰ و ۳۰۰۰۰ و شمار افراد واردشده و خارج‌شده از آن جمعیت در طول همان دوره به‌ترتیب ۸۰۰۰ و ۲۰۰۰۰ نفر بوده است. تغییرات جمعیت در طول سال‌های ۲۰۲۰-۲۰۱۵، چند نفر بوده است؟

۱) ۳۰۰۰۰ ۲) -۶۰۰۰
۳) -۱۴۰۰۰ ۴) ۱۴۰۰۰

Telegram: @uni_k

www.konkur.in

۳۸- جدول زیر، توزیع مردان مجرد (C_x) را براساس جدول خلاصه زناشویی در دهه ۱۹۹۰ در سنین (X) مختلف نشان می‌دهد. شمار مردان ازدواج‌کرده در فاصله سنی ۲۰ تا ۳۰ سالگی، چند نفر بوده است؟

x	C_x
۱۵	۱۰۰۰۰۰
۲۰	۵۸۴۵۹
۲۵	۲۴۴۶۳
۳۰	۱۳۸۵۸
۳۵	۱۰۱۲۴
۴۰	۸۶۵۳
۴۵	۸۰۹۳

۱) ۴۴۶۰۱
۲) ۲۰۱۳۸
۳) ۱۵۲۵۴
۴) ۱۰۶۰۵

۳۹- کدام مورد، میانگین وزنی میزان‌های باروری ویژه سنی است که در آن وزن‌ها، سهم جمعیت زنان هر گروه سنی از کل جمعیت زنان واقع در سنین فرزندآوری است؟

۱) میزان باروری کل (TFR)
۲) میزان تجدیدنسل خالص (NRR)
۳) میزان باروری عمومی نکاحی (GMFR)
۴) میزان باروری عمومی (GFR)

۴۰- جمعیت کشوری در اول ژانویه ۲۰۱۹، ۱۹۹۲۰۰۰۰ نفر بود و یک سال بعد از آن (سال ۲۰۲۰) به ۲۰۰۸۰۰۰۰ نفر افزایش یافت. در فاصله سال‌های ۲۰۲۰–۲۰۱۹، ۴۰۰۰۰۰ تولد در کشور مذکور ثبت شد. میزان خام مرگ در سال ۲۰۱۹، چند در هزار بوده است؟

۱) ۱۴
۲) ۱۲
۳) ۱۱
۴) ۱۰

۴۱- شاخص اثربخشی مهاجرت، نشان‌دهنده کدام مورد است؟

۱) تأثیر مهاجرت بر بازتوزیع جمعیت
۲) میزان ارتباط مهاجرتی بین مناطق
۳) نابرابری جریان‌های مهاجرتی
۴) ارجحیت مقاصد مهاجرتی

۴۲- در یک جمعیت پایا، اندازه هریک از گروه‌های سنی، از کدام نوع رشد جمعیت تبعیت می‌کند؟

۱) حسابی
۲) لجستیک
۳) نمایی
۴) تصاعدی

۴۳- کدام مورد، نشان‌دهنده تفاوت جمعیت ایستا و جمعیت پایا است؟

۱) توزیع درصدی ترکیب سنی جمعیت
۲) نیروی مرگ
۳) نیروی باروری
۴) رشد جمعیت

۴۴- اگر میزان مرکزی مرگ در فاصله ۱۵ تا ۲۰ سالگی ۰/۰۰۲۵ باشد، میزان احتمالی آن چقدر است؟

۱) ۰/۰۱۲۴
۲) ۰/۰۵۰
۳) ۰/۰۳۵
۴) ۰/۰۰۸

۴۵- اگر در یک جمعیت، تعداد ولادت برابر با ۹۰۰، تعداد مرگ برابر با ۴۰۰ و خالص مهاجران برابر با ۵۰۰ باشد، نسبت مهاجرت چقدر است؟

۱) ۵۵/۵
۲) ۵۰
۳) ۳۸/۵
۴) ۲۹

۴۶- در یک جدول عمر، اگر تعداد بازماندگان در فاصله ۳۰ تا ۳۵ سالگی برابر با ۸۲۱ و تعداد فوت در همین فاصله برابر با ۲۱ باشد، احتمال بقای این افراد تا فاصله سنی بعدی چقدر است؟

۱) ۰/۹۷
۲) ۰/۹۴
۳) ۰/۹۲
۴) ۰/۷۶

Telegram: @uni_k

www.konkur.in

۴۷- اگر تعداد بازماندگان در سن ۵ سالگی برابر با ۵۸۳۲ و در سن ۶ سالگی برابر با ۵۷۳۰ باشد، احتمال مرگ در فاصله ۵ تا ۶ سالگی چقدر است؟

۱) ۰/۰۱۷۳ ۲) ۰/۰۱۷۵

۳) ۰/۰۱۷۷ ۴) ۰/۰۱۷۹

۴۸- اگر در یک جمعیت تعداد افراد کمتر از ۱۵ سال برابر با ۱۱۸۹، تعداد افراد ۱۵ تا ۶۴ سال برابر با ۱۲۹۰ و تعداد افراد ۶۵ ساله و بیشتر ۹۹ باشد، نسبت وابستگی کم‌سالی چقدر است؟

۱) ۱۰۷/۵ ۲) ۹۹/۸

۳) ۹۲/۲ ۴) ۹۷/۷

۴۹-

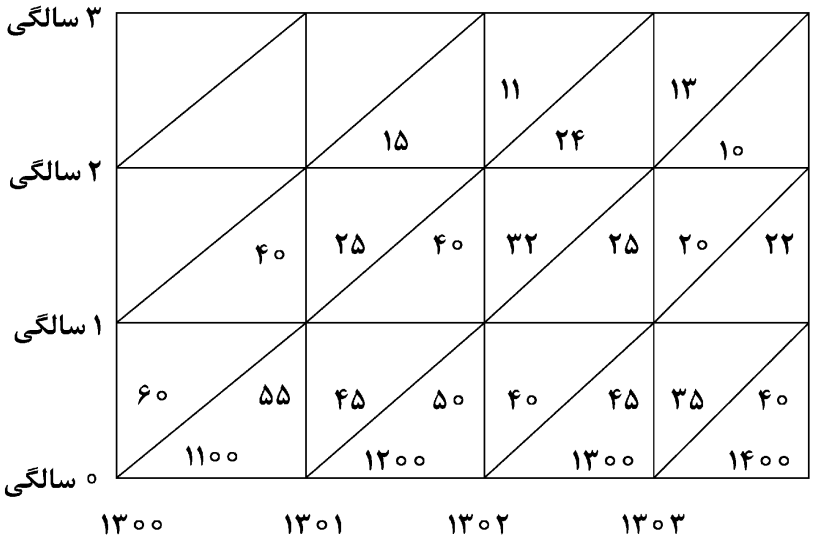

احتمال بازماندگی از یک تا سه سالگی برای نسل ۱۳۰۰، چقدر است؟

۱) ۰/۷۱ ۲) ۰/۷۹

۳) ۰/۸۱ ۴) ۰/۸۹

۵۰- خالص بودن شاخص میزان تجدیدنسل، به احتساب مرگ‌ومیر کدام مورد برمی‌گردد؟

۱) نسل دوم (دختران) ۲) نسل اول (مادران)

۳) کودکان زیر ۵ سال ۴) والدین

نظریه‌های جامعه‌شناسی ـ آمار و روش تحقیق پیشرفته (کمّی و کیفی):

۵۱- منظور ماکس وبر از علیت تاریخی، کدام مورد است؟

۱) رابطه جبری بین دو رویداد تاریخی ۲) قوانین علّی حاکم بر رخدادهای تاریخی

۳) رابطه منظم و تکرارپذیر بین رویدادهای تاریخی ۴) شرایط منحصربه‌فرد پدیدآورنده رویداد تاریخی

۵۲- در فرایند رخداد تکامل موردنظر پارسونز، انتقال از مرحله ابتدایی به مرحله میانی تحول، در کدام حیطه رخ می‌دهد؟

۱) زبان ۲) قوانین ۳) جمعیت ۴) تکنولوژی

۵۳- ماکس وبر برای رهایی از قفس آهنین، چه پیشنهادی دارد؟

۱) حاکمیت عقلانیت ۲) محدود کردن بوروکراسی

۳) گسترش اوقات فراغت ۴) عدم ارائه بدیلی برای آن

Telegram: @uni_k

www.konkur.in

۵۴- **براساس نظریه پیتر بلاو، توجه به میهن‌پرستی یا مصالح جمعی، کارکرد کدام نوع از ارزش‌های چهارگانه مورد نظر وی است؟**

۱) کلی‌گرایانه ۲) مخالفت‌گرایانه

۳) مشروعیت‌بخش ۴) جزئی‌گرایانه

۵۵- **نظریه «دولت باغبانی» را چه کسی مطرح کرده است؟**

۱) مارکس ۲) فوکو ۳) باومن ۴) بوردیو

۵۶- **براساس نظریه پارتو، کدام‌یک از طبقات بازمانده‌ها در عام‌ترین معنای کلمه، همان گرایش ما به ادراک نسبت‌های موجود میان افکار و اشیا است؟**

۱) طبقه اول (غریزه تدبیر)

۲) طبقه دوم (بقای مجموعه‌ها)

۳) طبقه سوم (نیاز به ابراز احساس‌های عاطفی)

۴) طبقه چهارم (بازمانده‌های مربوط به جامعه‌پذیری)

۵۷- **از نظر کدام جامعه‌شناس، تصور وجود جامعه منفرد، مجزا و مستقل، توهم است؟**

۱) رابرت بلا ۲) والرشتاین

۳) گیدنز ۴) دورکیم

۵۸- **وقتی فردی با کم‌کردن تماس تلفنی خود با دوستش می‌خواهد به حفظ دوستی در عین وضعیت نابسامان خانوادگی که برایش پیش‌آمده بپردازد، به زعم گافمن، کدام شگرد را به اجرا گذاشته است؟**

۱) فاصله از نقش ۲) منش نقش ۳) قیافه ۴) هاله‌پوشی

۵۹- **از نظر کدام جامعه‌شناس، قدرت معنوی باید حق حکومت‌کنندگان را محفوظ بدارد و خودکامگی و خودپرستی توانگران و قدرتمندان را تعدیل کند؟**

۱) وبر ۲) دورکیم

۳) کنت ۴) پارتو

۶۰- **در دیدگاه دورکیم، کدام‌یک جزو پیامدهای غیرمستقیم جرم است؟**

۱) انعطاف‌پذیرکردن جامعه ۲) برانگیختن احساسات جمعی

۳) تقویت توافقات هنجاری ۴) تمرکز بخشیدن به وجدان‌های درستکار

۶۱- **از دیدگاه دورکیم، خودکشی آنومیک نشانگر کدام شرایط است؟**

۱) فقدان انسجام کافی

۲) فقدان تنظیمات اجتماعی کافی

۳) تغییر سریع منزلت اجتماعی اقتصادی افراد

۴) بروز بحران‌های اقتصادی موجد بی‌نظمی اخلاقی

۶۲- **کدام عبارات، در مورد فوکو درست است؟**

۱) متفکری ژرف‌اندیش که وابسته به جریان فکری ساختارگرایی است.

۲) متفکری عمیق که اندیشه او صرفاً در مقایسه با اندیشه آلفرد شوتس در مکتب پدیدارشناسی، قابل فهم است.

۳) متفکری وابسته به مارکسیسم ساختاری که فقط نظام اجتماعی را بدون توجه به گذشته و آینده آن مطالعه می‌کند.

۴) متفکری وابسته به جریان مابعد ساختارگرایی که متأثر از نیچه، وبر، مارکس، علم تأویل، پدیدارشناسی و ساختارگرایی است.

۶۳- **نظریه تضاد اجتماعی کالینز، به الگوی کدام متفکر نزدیک‌تر است؟**

۱) زیمل ۲) مارکس ۳) وبر ۴) آدرنو

Telegram: @uni_k

www.konkur.in

۶۴- **کدام مورد، دومین مرحله تکاملی موردنظر وبلن است؟**

۱) عصر جدید
۲) اقتصاد تهاجمی عصر بربریت
۳) اقتصاد مبتنی‌بر کار دستی
۴) اقتصاد مسالمت‌آمیز عصر توحش

۶۵- **ادوارد سعید در بحث از شرق‌شناسی، از معرفت‌شناسی انتقادی کدام متفکر اجتماعی بیشتر تأثیر پذیرفت؟**

۱) میشل فوکو ۲) سی‌رایت میلز ۳) رالف دارندرف ۴) یورگن هابرماس

۶۶- **کدام ایده، درباره کوشش نظری پیتر برگر و توماس لاکمن درست است؟**

۱) در کل، فرهنگ در مرکز تحلیل اجتماعی قرار دارد.
۲) زندگی اجتماعی به‌مثابه پدیده‌ای تولید و بازتولیدشده در کنش متقابل انسان‌ها نیست.
۳) نمی‌توان نقش انسان‌های عادی را هم‌زمان با سهم نخبگان، در تعریف واقعیت مورد تحلیل قرار داد.
۴) جامعه عبارت است از عرصه‌ای غیرسیال، ثابت و محل اختلاف فعالیت‌هایی که تقریباً به یکدیگر مرتبط هستند.

۶۷- **کدام مفهوم اسپنسر، مدیون کنت است؟**

۱) رویکرد تکاملی ۲) وفاق اجتماعی ۳) رویکرد اثباتی ۴) جامعه جنگجویی

۶۸- **نظریه پیتر بلاو، تلفیقی از کدام پارادایم‌ها در جامعه‌شناسی است؟**

۱) رفتارگرایی اجتماعی و تعریف‌گرایی اجتماعی
۲) رفتارگرایی اجتماعی و واقعیت‌گرایی اجتماعی
۳) واقعیت‌گرایی اجتماعی و تعریف‌گرایی اجتماعی
۴) نظریه بلاو اصولاً تلفیقی نیست.

۶۹- **کدام مورد، گزاره اصلی هابرماس درباره سرمایه‌داری در کتاب «بحران مشروعیت» است؟**

۱) نقد عقلانیت ابزاری ماکس وبر
۲) بحران مشروعیت از زیست‌بوم‌ها نشئت می‌گیرد.
۳) عقلانیت ابزاری در سرمایه‌داری مدرن به عقلانیت ارتباطی تطور یافته است.
۴) بحران و تضاد اجتماعی، از اقتصاد به حوزه‌های سیاسی و فرهنگی منتقل شده است.

۷۰- **محور توجه تبارشناسی نزد فوکو چیست؟**

۱) تاریخ قدرت در جامعه
۲) گسست‌های پنهان تاریخی
۳) پیکربندی قدرت / دانش
۴) گفتمان مسلط در جامعه

۷۱- **علت گرایش گروهی از نئومارکسیست‌ها به نظریه انتقادی، چه بود؟**

۱) کارکردگرایی
۲) ساختارگرایی
۳) نارضایتی از جبرگرایی اقتصادی
۴) فاصله‌گرفتن از رویکردهای هگلی

۷۲- **کدام ساحت از مناسبات اجتماعی، نزد روش‌شناسی مردم‌نگارانه مهم‌تر است؟**

۱) زندگی روزمره ۲) قدرت ۳) گسل‌های اجتماعی ۴) ساختارهای اجتماعی

۷۳- **براساس نظر گافمن، زمانی‌که یک آبدارچی در محل کار، کارش را در حضور کارمندان با بی‌علاقگی انجام می‌دهد، درحال انجام چه کنشی در ارتباط با نقش خود است؟**

۱) هاله‌پوشی ۲) فاصله از نقش ۳) منش نقش ۴) قیافه

۷۴- **براساس نظر شوتس، رانندگی و نوازندگی، کدام عنصر جهان حیاتی محسوب می‌شود؟**

۱) ذخایر خصوصی دانش
۲) دانش به دستورالعمل‌ها
۳) دانش به مهارت‌ها
۴) دانش سودمند

۷۵- **کدام‌یک، جزو کارکردهای پول از نظر زیمل نیست؟**

۱) پیوند بین انسان‌ها
۲) معقول‌شدن محاسبات
۳) تضاد ساختاری گروه‌ها
۴) حذف تفاوت‌های کیفی بین انسان‌ها

Telegram: @uni_k

www.konkur.in

۷۶- **مطابق با دیدگاه بوردیو، کدام شکل از سرمایه، اجزای طبقه یا قشر را پدید می‌آورد؟**

۱) فرهنگی ۲) اجتماعی ۳) نمادین ۴) اقتصادی

۷۷- **از نظر کدام متفکر، فشاری که نیروهای تولیدی بر روابط تولیدی اعمال می‌کنند، قادر نیست بسیاری از انواع تغییرات نهادی و فرهنگی را توضیح دهد؟**

۱) رابرت بلا ۲) هابرماس ۳) گیدنز ۴) وبر

۷۸- **روزنبرگ برحسب کدام بخش از برداشت از خود، هویت‌های اجتماعی را از تمایلات فردی متمایز می‌کند؟**

۱) ابعاد ۲) مرزها ۳) ساختار ۴) محتوا

۷۹- **به کدام دلیل، پارسونز در تبیین نظم اجتماعی، گرایش به نظم مدنی را مورد تردید قرار می‌دهد؟**

۱) تفسیری است که هیچ مجالی برای گزینش فردی باقی نمی‌گذارد.

۲) تبیینی است که نظم اجتماعی را نتیجه نیروی قهری دولت می‌داند.

۳) تفسیری فردگراست که هماهنگی منافع متعارض را توضیح نمی‌دهد.

۴) تبیینی است که نظم اجتماعی را نتیجه سلطه طبقه اجتماعی حاکم می‌داند.

۸۰- **نظریه تکوین که در آن، ساختار تأثیر مشروط‌کننده‌ای بر کنش متقابل اجتماعی می‌گذارد، توسط چه کسی مطرح شده است؟**

۱) آرچر ۲) گیدنز ۳) فوکو ۴) بوردیو

۸۱- **کدام مورد، درباره «تحلیل ثانویه» درست است؟**

۱) روشی برای کاهش خطاهای تحلیل اولیه است.

۲) روشی مبتنی‌بر استفاده از داده‌های نهادها یا سازمان‌ها است.

۳) روشی برای ارزیابی عقاید و باورهای مردم درباره یک موضوع است.

۴) روشی مبتنی‌بر استفاده از داده‌های جمع‌آوری‌شده از سوی محققان دیگر است.

۸۲- **از خطای استاندارد نمونه‌گیری، برای برآورد کدام مورد استفاده می‌شود؟**

۱) پارامتر جمعیت ۲) واریانس جمعیت

۳) انحراف‌استاندارد جمعیت ۴) واریانس توزیع نمونه‌گیری

۸۳-

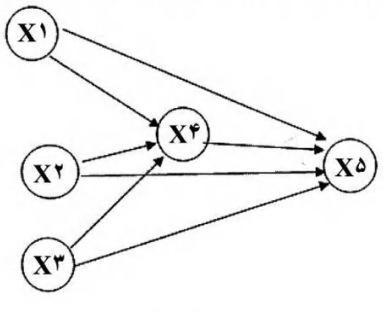

در نمودار مسیر زیر، با توجه به جدول، اثر غیرمستقیم متغیر X۳ بر X۵ تقریباً کدام است؟

Model		Unstandardized Coefficients B	Unstandardized Coefficients Std. Error	Standardized Coefficients Beta	t	Sig.	Correlations Zero-order	Correlations Partial	Correlations Part
1	(Constant)	257.439	7.284		35.342	.000			
	X1	30.413	7.646	.128	3.977	.000	.346	.264	.113
	X2	8.351	.910	.288	9.179	.000	.587	.534	.262
	X3	9.801	3.397	.130	2.885	.004	.635	.195	.082
	X4	44.106	3.461	.619	12.742	.000	.860	.659	.363

d. Dependent Variable: X5

۱) ۰/۳ ۲) ۰/۴ ۳) ۰/۵ ۴) ۰/۶

Telegram: @uni_k

www.konkur.in

۸۴- **تحلیل داده‌ها در الگوهای مردم‌نگاری چگونه انجام می‌شود؟**

۱) توصیفی (شرح الگوهای زندگی) و تبیینی (علت‌جویی الگوها)

۲) رویکرد امیک (درک درونی) و رویکرد اتیک (درک بیرونی)

۳) تفسیری (شرح و بسط الگوهای زندگی) و تبیینی (علت‌جویی الگوها)

۴) توصیفی (جست‌وجوی الگوها) و نظری (جست‌وجوی معنای الگوها)

۸۵- **چنانچه محققی بخواهد رابطه بین دو متغیر را خارج از تأثیرات متغیرهای دیگر مطالعه کند، از کدام نوع همبستگی استفاده می‌کند؟**

۱) پیرسون ۲) تفکیکی ۳) چندمتغیری ۴) نیمه‌تفکیکی

۸۶- **کدام مورد، درخصوص رویکرد پست‌مدرن درست است؟**

۱) دانشی که ایدئولوژیک باشد، مشروعیت ندارد.

۲) تولید دانش درباره چیزی که تجربه زیسته خود پژوهشگر نباشد، عملاً محال است.

۳) ادعاهای دانش را باید در نسبت آنها با طبقه، نژاد، جنسیت و دیگر پیوندهای گروهی بررسی کرد.

۴) پژوهشگر برای تولید دانش باید تجارب و برداشت‌های شخصی و نگاه نظری خود را اپوخه کند.

۸۷- **کدام مورد، نقطه افتراق کدگذاری محوری از کدگذاری انتخابی را نشان می‌دهد؟**

۱) در کدگذاری محوری، داده‌ها از بطن عمیق آن به سطح آورده می‌شوند.

۲) در کدگذاری انتخابی، پژوهشگر برچسب‌های اولیه برای گنجاندن مجموعه‌ای از داده‌ها در طبقات را انجام می‌دهد.

۳) در کدگذاری محوری، هیچ تلاشی برای ارتباط دادن موضوعات یا بسط مفاهیم موجود در این موضوعات صورت نمی‌گیرد.

۴) در کدگذاری انتخابی، پژوهشگر سؤالاتی درباره علت‌ها، پیامدها و شرایط مطرح کرده و به دنبال گروه‌بندی طبقات یا مفاهیم است.

۸۸- **تفاوت عمده قوم‌نگاری و مطالعه موردی، در کدام مورد است؟**

۱) هیچ تفاوتی بین این دو روش وجود ندارد.

۲) قوم‌نگاری، جزو روش‌های کیفی و مطالعه موردی، جزو روش‌های کمّی است.

۳) تکنیک مورداستفاده در قوم‌نگاری مصاحبه ولی در مطالعه موردی مشاهده است.

۴) در قوم‌نگاری، میزان غرق شدن پژوهشگر در زندگی اجتماعی گروه تحت‌مطالعه بیشتر از مطالعه موردی است.

۸۹- **منظور از وزن بتا، کدام است؟**

۱) رقمی است که معرف سهم یک متغیر در پیش‌بینی یا ترکیب خطی فاکتورهای توزین شده است.

۲) رقمی است که سهم یک متغیر را همراه با سایر متغیرها در متغیر وابسته مشخص می‌سازد.

۳) رقمی است که معرف ضریب همبستگی است.

۴) رقمی است که معرف عرض از مبدأ است.

۹۰- **کدام مورد، متعارف‌ترین روش چرخش عاملی در تحلیل عاملی است؟**

۱) پروماکس ۲) واریماکس ۳) اکوایماکس ۴) کوارتیماکس

۹۱- **برای سنجش طبیعی (نرمال) بودن داده‌ها، از کدام آزمون استفاده می‌شود؟**

۱) کولموگراف ـ اسمیرنف ۲) کای اسکوئر ۳) شفر ۴) لامبدا

۹۲- **در روش‌شناسی وبر، اثبات بسندگی علّی نیازمند کدام عمل است؟**

۱) فهم مشاهده‌ای ۲) بررسی بسندگی معنایی

۳) همدلی و فهم مشاهده‌ای ۴) بررسی تطبیقی موقعیت‌های متفاوت ولی مشابه

Telegram: @uni_k

www.konkur.in

۹۳- در کدام مکتب پژوهشی، ساخت واقعیت اجتماعی انسان‌ها از طریق تعاملات‌شان در زندگی روزمره مورد توجه است؟

۱) برساختی ۲) مردم‌نگارانه ۳) ساختارگرایانه ۴) کنش متقابل نمادین

۹۴- در جدول زیر، X۱ جنسیت (مرد = ۰ و زن = ۱)، X۲ تحصیلات (به سال)، X۳ سابقه کار و Y بیکاری (بیکار = ۰ و شاغل = ۱) است. مقدار ۲/۰۰۰ (سطر و ستون آخر) مبین کدام است؟

Variables in the Equation

		B	S.E.	Wald	df	Sig.	Exp(B)
Step 1	X1	-.323-	.135	5.735	1	.017	.724
	X2	-.535-	.083	41.353	1	.000	.586
	X3	-.310-	.080	14.919	1	.000	.733
	Constant	.693	.163	9.525	1	.002	2.000

۱) احتمال شاغل بودن زنان بی‌سواد بدون سابقه کار، دو برابر احتمال بیکار بودن آنها است.

۲) احتمال بیکار بودن زنان بی‌سواد بدون سابقه کار، دو برابر احتمال شاغل بودن آنها است.

۳) احتمال شاغل بودن مردان بی‌سواد بدون سابقه کار، دو برابر احتمال بیکار بودن آنها است.

۴) احتمال بیکار بودن مردان بی‌سواد بدون سابقه کار، دو برابر احتمال شاغل بودن آنها است.

۹۵- کدام مورد معنی و مفهوم درست پایایی (اعتماد Reliability) در تحقیق است؟

۱) سطوح اندازه‌گیری ۲) تجانس و همگنی جامعه آماری

۳) دقت و صحت معیارهای سنجش ۴) قدرت تکرار و تکرارپذیری ابزار سنجش

۹۶- در تحلیل عاملی زیر، معنی ۰/۶۹۰ در سطر آخر کدام است؟

Communalities

	Initial	Extraction
x1	1.000	.697
x2	1.000	.637
x3	1.000	.647
x4	1.000	.556
x5	1.000	.789
x6	1.000	.779
x7	1.000	.747
x8	1.000	.690

Extraction Method: Principal Component Analysis.

۱) ۰/۶۹۰ واریانس متغیر X۸ را عامل‌های استخراج‌شده تبیین می‌کنند.

۲) ۰/۶۹۰ واریانس عامل‌های استخراج‌شده را X۸ تبیین می‌کند.

۳) ۰/۶۹۰ واریانس متغیر X۸ را سایر متغیرها تبیین می‌کنند.

۴) ۰/۶۹۰ واریانس سایر متغیرها را متغیر X۸ تبیین می‌کند.

۹۷- کدام نوع نمونه‌گیری، مستلزم داشتن ماتریسی از مشخصات جمعیت هدف است؟

۱) قضاوتی ۲) تصادفی ساده ۳) سهمیه‌ای ۴) گلوله‌برفی

۹۸- برای مطالعه جهت‌گیری‌های اجتماعی و موقعیتی نویسنده رمان، کدام روش مناسب است؟

۱) تحلیل تمایز ۲) تحلیل گفتمان ۳) آزمایش ۴) پیمایش

۹۹- کدام دانشمند، منتقد تاریخ‌گرایی است؟

۱) فون هیک ۲) گئورگ زیمل ۳) نیچه ۴) دیلتای

Telegram: @uni_k

www.konkur.in

۱۰۰- **کدام شیوه‌های آماری، برای کاهش موردها و متغیرها مناسب است؟**

۱) تحلیل عاملی ـ مقیاس‌سازی
۲) تحلیل عاملی ـ خوشه‌ای
۳) مقیاس‌سازی ـ خوشه‌ای
۴) خوشه‌ای ـ تحلیل عاملی

۱۰۱- **چرخه امیک/ اتیک در مشاهدات مشارکتی، به چه چیزی اشاره دارد؟**

۱) به فرایند بازفرهنگ‌پذیری در میدان
۲) درون‌نگری همدلانه داشتن با سوژه‌های پژوهش
۳) دور بودن پژوهشگر از ایجاد اختلال در میدان پژوهش
۴) غوطه‌ور شدن در میدان، هم‌زمان با فاصله روش‌شناختی داشتن از سوژه‌ها

۱۰۲- **از کدام روش، در تعیین اعتبار (روایی) نتایج تحقیق در روش نظریه مبنایی (GTM) استفاده می‌شود؟**

۱) اعتبار سازه‌ای
۲) تکرار مراحل کدگذاری
۳) ممیزی (Auditing)
۴) مقایسه نتایج با نتایج مطالعات پیشین

۱۰۳- **نورمن فرکلاف، روابط میان سه عنصر متن، کردار گفتمانی و کردار اجتماعی را در هر گفتمان، چه می‌نامد؟**

۱) میدان گفتمانی
۲) ساختار گفتمانی
۳) حلقه گفتمانی
۴) غایت گفتمانی

۱۰۴- **تحلیل تاریخی ـ انسان‌شناختی، توسط کدام صاحب‌نظر مورد استفاده بوده است؟**

۱) میشل فوکو
۲) موریس گودولیه
۳) ویکتور ترنر
۴) ژان فرانسوا لیوتار

۱۰۵- **طرح ترکیبی اکتشافی متوالی کرسول، مشتمل به کدام مراحل زیر است؟**

۱) هم‌زمان دو تحقیق کمّی و کیفی با موضوعی آغاز می‌شود و سپس نتایج دو تحقیق هم‌زمان مقایسه می‌شوند.
۲) بدواً تحقیق با یک روش کیفی آغاز می‌شود و پس از حصول داده‌ها و تفسیر آنها، تحقیق کیفی مجدداً تکرار (Replicate) می‌شود.
۳) ابتدای تحقیق با گردآوری و تحلیل داده‌های کمّی آغاز می‌شود و سپس گردآوری و تحلیل داده‌های کیفی به‌دنبال آن می‌آید و یافته‌های دو مرحله در مرحله تفسیر با هم پیوند می‌خورند.
۴) ابتدا تحقیق با گردآوری و تحلیل داده‌های کیفی آغاز می‌شود و سپس گردآوری و تحلیل داده‌های کمی به‌دنبال آن می‌آید و یافته‌های دو مرحله کیفی و کمّی در مرحله تفسیر با هم پیوند می‌خورند.

باروری و مرگ‌ومیر ـ روش تحقیق و آمار:

۱۰۶- **از کدام نوع جدول عُمر می‌توان برای بررسی تأثیر حذف یک علت یا بیماری خاص بر مرگ‌ومیر و در نتیجه، افزایش امید زندگی استفاده کرد؟**

۱) چندکاهشی
۲) تک‌کاهشی
۳) کار
۴) زناشویی

۱۰۷- **مرحله اول دوره گذار جمعیتی ایران، در کدام دوره بوده است؟**

۱) ۱۳۸۵ – ۱۳۶۵
۲) ۱۳۸۵ – ۱۳۳۵
۳) ۱۳۶۵ – ۱۳۵۵
۴) ۱۳۶۵ – ۱۳۰۰

Telegram: @uni_k

www.konkur.in

۱۰۸- کدام مورد، به روش فرزندان خود (Own children method) ارتباطی ندارد؟

۱) سن ازدواج مادر

۲) امید زندگی در بدو تولد

۳) کم‌شماری زنان و فرزندان

۴) تعداد فرزندان صفر تا ۱۴ساله مرتبط با زنان ۱۵ تا ۶۵ سال

۱۰۹- ایده کیفیت فرزند به‌جای کمیت فرزند، مربوط به کدام‌یک از افراد زیر است؟

۱) ریچارد ایسترلین ۲) انسلی کول ۳) گری بکر ۴) جان کالدول

۱۱۰- شاخص دالی (DALY)، معادل کدام مورد است؟

۱) یک سال زندگی سالم ۲) یک سال زندگی باکیفیت

۳) یک سال زندگی ناسالم ازدست‌رفته ۴) یک سال زندگی سالم ازدست‌رفته

۱۱۱- سرعت گذار (یا انتقال) باروری، در کدام‌یک از کشورهای زیر بیشتر بوده است؟

۱) ژاپن ۲) ایران ۳) چین ۴) تایلند

۱۱۲- کدام مورد، در زمره پیش‌شرط‌های انسلی‌کول برای کاهش باروری قرار نمی‌گیرد؟

۱) تأخیر ازدواج ۲) تصمیم‌گیرنده باروری

۳) درک منافع کاهش باروری ۴) دانش و مهارت برای کنترل باروری

۱۱۳- از کدام‌یک از روش‌های زیر، برای برآورد مرگ‌ومیر کودکان استفاده می‌شود؟

۱) رله ۲) پالمور ۳) یتیمی ۴) پالونی ـ هلیگمن

۱۱۴- در کدام نظریه، رفتار باروری نتیجه انتخاب خانوار است و فرزندان به‌عنوان کالای مصرفی بادوام، درنظرگرفته می‌شوند؟

۱) عرضه، تقاضا و هزینه‌های تنظیم باروری ۲) چارچوب نهادی باروری

۳) اقتصاد خُرد باروری ۴) هزینه‌ها و منافع فرزندان

۱۱۵- کدام شاخص، فاصله بین وضعیت سلامت فعلی و وضعیت سلامت ایده‌آل را اندازه می‌گیرد؟

۱) امید زندگی (LE)

۲) سال‌های زندگی ازدست‌داده‌شده (YLLs)

۳) سال‌های زندگی همراه با معلولیت (YLDs)

۴) مجموع سال‌های زندگی سالم ازدست‌داده‌شده (DALYs)

۱۱۶- تأثیر رسانه بر رفتار باروری، در کدام نظریه مطرح شده است؟

۱) برابری جنسیتی ۲) اشاعه ۳) گذار اول جمعیتی ۴) گذار دوم جمعیتی

۱۱۷- طرح سرمایه مادری، در کدام کشور اجرا و منجر به افزایش باروری شده است؟

۱) روسیه ۲) سوئد ۳) فرانسه ۴) ژاپن

۱۱۸- نظریه ترجیح در تبیین باروری، بر کدام مورد تأکید دارد؟

۱) ترجیح پسر ۲) ترجیح دختر ۳) ترجیح کار ـ خانواده ۴) ترجیح رقمی

۱۱۹- سهم کدام‌یک از علل مرگ‌ومیر در ایران، تفاوت قابل‌توجه‌ای با سهم آن عامل در مرگ‌ومیر در جهان دارد؟

۱) سرطان‌ها ۲) تصادفات

۳) اختلالات قلبی و عروقی ۴) بیماری‌های نوزادی

۱۲۰- کدام مورد، تعیین‌کننده بلافصل مرگ‌ومیر است؟

۱) شغل ۲) تحصیلات ۳) ازدواج ۴) سن مادر

Telegram: @uni_k

www.konkur.in

۱۲۱- کدام‌یک از جمعیت‌شناسان زیر، از میزان‌های باروری قبایل هاتریت به‌عنوان معیاری برای اندازه‌گیری باروری جمعیت‌ها استفاده کرد؟

۱) بورژوا پیشا ۲) انسلی‌کول ۳) پل دمنی ۴) آشیل گیلارد

۱۲۲- گذار جمعیتی دوم، بر کدام مدل خانواده مبتنی است؟

۱) درحال تغییر ۲) بورژوا ۳) فردگرایانه ۴) سنتی

۱۲۳- در نرم‌افزار MORTPAK، از کدام برنامه کاربردی برای پیش‌بینی جمعیت با روش ترکیبی استفاده می‌شود؟

۱) PROJECT ۲) DEMPROJ ۳) RAPID ۴) PEOPLE

۱۲۴- نقش سبک زندگی در مرگ‌ومیر، در کدام‌یک از مراحل انتقال اپیدمیولوژیکی بیشتر است؟

۱) بیماری‌های توان‌کاه و دست‌ساز انسان ۲) افول اپیدمی‌های عالم‌گیر

۳) طاعون و قحطی ۴) هیوبریستیک

۱۲۵- به‌تأخیر انداختن فرزندآوری، میزان باروری جاری (مقطعی) را ..... .

۱) تغییر نمی‌دهد ۲) نوسانی می‌کند

۳) کاهش می‌دهد ۴) افزایش می‌دهد

۱۲۶- تغییرات ترکیب قومی/ نژادی جمعیت، در کدام نظریه مطرح شده است؟

۱) متابولیسم جمعیتی ۲) گذار سوم جمعیتی

۳) گذار دوم جمعیتی ۴) گذار اول جمعیتی

۱۲۷- در روش براس برای برآورد میزان‌های مرگ‌ومیر کودکان، زمان‌های مرجع مقادیر $q_{(x)}$ را با استفاده از کدام معادله محاسبه می‌کنند؟

۱) $t_{(i)} = g_{(i)} + e_{(i)}\frac{P_{(۱)}}{P_{(۲)}} + f_{(i)}\frac{P_{(۲)}}{P_{(۳)}}$ ۲) $t_{(i)} = e_{(i)} + g_{(i)}\frac{P_{(۱)}}{P_{(۲)}} + f_{(i)}\frac{P_{(۲)}}{P_{(۳)}}$

۳) $t_{(i)} = e_{(i)} + f_{(i)}\frac{P_{(۱)}}{P_{(۲)}} + g_{(i)}\frac{P_{(۲)}}{P_{(۳)}}$ ۴) $t_{(i)} = f_{(i)} + e_{(i)}\frac{P_{(۱)}}{P_{(۲)}} + g_{(i)}\frac{P_{(۲)}}{P_{(۳)}}$

۱۲۸- روش بیوگی دربرآورد مرگ‌ومیر بزرگسالان، توسط چه کسانی مطرح شد؟

۱) کول و دمنی ۲) لوتکا و دمنی

۳) براس و هیل ۴) هیل و تراسل

۱۲۹- کدام مورد، درخصوص استفاده از روش براس برای مرگ‌ومیر کودکان درست نیست؟

۱) شمار کل فرزندان فوت‌شده ۲) شمار کل زنان دارای همسر در دامنه سنی باروری

۳) شمار کل زنان واقع در سنین باروری ۴) شمار کل فرزندان زنده‌به‌دنیاآمده

۱۳۰- شکاف بین باروری ایده‌آل و تحقق‌یافته، در کدام گروه از زنان، بیشتر است؟

۱) تحصیل‌کرده دانشگاهی ۲) بی‌سواد

۳) روستایی ۴) شهری

۱۳۱- در میان کشورهای درحال‌توسعه که به پایان گذار باروری‌شان رسیده‌اند، کدام کشورها به‌ترتیب کمترین و طولانی‌ترین دوره گذار باروری را داشته‌اند؟

۱) تونس ـ هند ۲) ایران ـ پاناما

۳) ایران ـ فیلیپین ۴) موریس ـ نیکاراگوئه

Telegram: @uni_k

www.konkur.in

۱۳۲- در کدام کشور، میزان باروری کل دوره‌ای کمتر از عدد ۱ است؟

۱) ژاپن
۲) کره‌جنوبی
۳) فرانسه
۴) نروژ

۱۳۳- میزان باروری کل (TF) در روش تجزیه بونگارت، به‌طور متوسط معادل کدام مورد است؟

۱) ۱۵/۰ تولد به‌ازای هر مادر
۲) دست‌کم ۱۰/۰ تولد به‌ازای هر مادر
۳) ۲۱/۰ تولد به‌ازای هر مادر
۴) ۲۵/۰ تولد به‌ازای هر مادر

۱۳۴- در یک جمعیت فرضی، شمار مرگ‌های مادری در سال ۲۰۲۰ معادل ۷۰ مورد و شمار موالید زنده‌به‌دنیاآمده در طول همان دوره ۷۰۰,۰۰۰ مورد بوده است. چنانچه شمار کل جمعیت فرضی در میانه سال ۲۰۲۰ برابر با ۱۳,۰۰۰,۰۰۰ نفر بوده باشد، نسبت مرگ‌ومیر مادری کدام است؟

۱) ۵۳/۸
۲) ۵/۷
۳) ۲۰
۴) ۱۰

۱۳۵- در دسته‌بندی گلیک (Glick) از مراحل چرخه زندگی خانوادگی، مرحله «بعد از والدینی» به چه دوره‌ای اطلاق می‌شود؟

۱) از تولد اولین فرزند تا آخرین فرزند
۲) از زمان مرگ اولین همسر تا زمان مرگ آخرین همسر
۳) از زمان ترک خانه (یا ازدواج) آخرین فرزند تا زمان مرگ اولین همسر
۴) از زمان ترک خانه توسط اولین فرزند تا زمان ترک خانه توسط آخرین فرزند

۱۳۶-

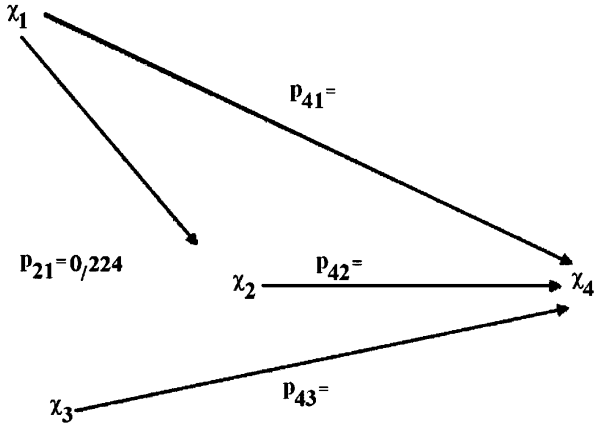

با توجه به نمودار مسیر و جدول زیر، اندازه برازندگی مدل چقدر است؟

Model	R	RSquare	Adjusred R Square	Std. Error of the Estimate
1	.98	.88	-.88	19.89

۱) ۰/۸۸
۲) ۰/۸۸-
۳) ۰/۹۸
۴) ۱۹/۸۹

۱۳۷- در معادله رگرسیون خطی زیر، اگر درآمد ماهانه به میلیون تومان، تحصیلات برحسب سال و جنسیت با کد صفر برای زن و کد ۱ برای مرد سنجیده شده باشند، عدد ۲ به کدام معنا است؟

درآمد ماهانه = ۱۰+۴×(جنسیت)+۲×(تحصیلات)

۱) به‌ازای یک سال افزایش تحصیلات، ۲ میلیون تومان به درآمد ماهانه زنان افزوده می‌شود.
۲) به‌ازای دو سال افزایش تحصیلات پس از کنترل جنسیت، ۱ میلیون تومان به درآمد ماهانه افزوده می‌شود.
۳) به‌ازای یک سال افزایش تحصیلات، ۲ میلیون تومان به درآمد ماهانه مردان افزوده می‌شود.
۴) به‌ازای یک سال افزایش تحصیلات پس از کنترل جنسیت، ۲ میلیون تومان به درآمد ماهانه افزوده می‌شود.

Telegram: @uni_k

www.konkur.in

۱۳۸- در جدول زیر، X1 جنسیت (مرد = ۰ و زن = ۱)، X2 سواد (بی‌سواد = ۱ باسواد = ۰)، X3 وضع اشتغال (بیکار = ۰ و شاغل = ۱) و Y (افسرده بودن = ۱ و افسرده نبودن = ۰) است. مقدا ۰/۵۳۶ (ستون B) مبین کدام مورد است؟

	B	S.E.	Wald	df	Sig.	Exp (B)
Step۱[a] ×۱	۰/۲۸۷	۰/۰۸۲	۱۲/۲۷۴	۱	۰/۰۰۰	۱/۳۳۲
×۲	۰/۵۳۶	۰/۰۴۶	۱۳۸/۱۶۷	۱	۰/۰۰۰	۱/۷۰۸
×۳	۰/۱۰۸	۰/۰۵۰	۴/۵۳۲	۱	۰/۳۳	۱/۱۱۳
Constant	−۰/۱۷۸	۰/۱۲۰	۲/۱۸۸	۱	۰/۴۵	۰/۵۰۰

۱) لوجیت احتمال افسرده‌بودن بی‌سوادان، ۰/۵۳۶ باسوادان است.
۲) لوجیت احتمال افسرده‌بودن باسوادان، ۰/۵۳۶ بی‌سوادان است.
۳) لوجیت احتمال افسرده‌بودن بی‌سوادان، بالاتر از باسوادان است.
۴) لوجیت احتمال افسرده‌بودن بی‌سوادان، پایین‌تر از باسوادان است.

۱۳۹- در آزمون خی‌دو (χ^2)، برای نشان دادن شدت رابطه از کدام شاخص استفاده می‌شود؟

۱) کاپا
۲) گاما
۳) V کرامر
۴) همبستگی خطی پیرسون

۱۴۰- در فرضیه زیر، مناسب‌ترین آزمون آماری کدام است؟

بین سطح تحصیلات (کمتر از متوسطه، متوسطه، دانشگاهی) و میزان رضایت شغلی (۱۰ – ۰) افراد تفاوت وجود دارد.

۱) خی‌دو (χ^2)
۲) آنالیز واریانس یک‌طرفه (F)
۳) t
۴) ضریب همبستگی

۱۴۱- هرچه خطای استاندارد کمتر باشد، کدام مورد درست است؟

۱) دقت نمونه‌گیری بیشتر است.
۲) دقت نمونه‌گیری کمتر است.
۳) فاصله نمونه‌گیری بیشتر است.
۴) فاصله نمونه‌گیری کمتر است.

۱۴۲- هدف تحلیل خوشه، تقسیم‌بندی داده‌ها به‌طوری است که ..... .

۱) تفاوت بین نمونه‌ها در یک خوشه به حداکثر برسد و تفاوت بین نمونه‌های خوشه‌های مختلف به حداقل برسد
۲) تفاوت بین نمونه‌ها در یک خوشه به حداقل برسد و تفاوت بین نمونه‌های خوشه‌های مختلف به حداکثر برسد
۳) حجم نمونه‌های خوشه‌های مختلف، بیشترین تفاوت را داشته باشند
۴) همه نمونه‌ها به‌صورت مساوی بین خوشه‌ها تقسیم شوند

۱۴۳-

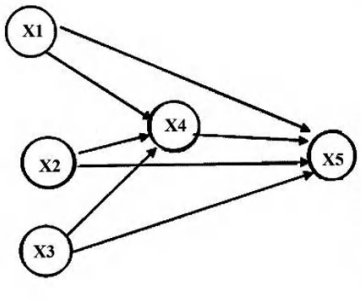

در نمودار مسیر زیر، با توجه به جدول، اثر مستقیم متغیر X1 بر X5 کدام است؟

Model		Unstandardized Coefficients B	Unstandardized Coefficients Std. Error	Standardized Coefficients Beta	t	Sig.	Correlations Zero-order	Correlations Partial	Correlations Part
1	(Constant)	257.439	7.284		35.342	.000			
	X1	30.413	7.646	.128	3.977	.000	.346	.264	.113
	X2	8.351	.910	.288	9.179	.000	.587	.534	.262
	X3	9.801	3.397	.130	2.885	.004	.635	.195	.082
	X4	44.801	3.461	.619	12.742	.000	.860	.659	.363

c. Dependent Variable : X5

۱) ۰/۳۴۶
۲) ۰/۲۶۴
۳) ۰/۱۲۸
۴) ۰/۱۱۳

Telegram: @uni_k

www.konkur.in

۱۴۴- **منظور از هم‌خطی (Collinearity) در رگرسیون چندگانه، کدام است؟**

۱) زمانی‌که بین متغیرهای پیش‌بین و متغیر وابسته، همبستگی پایین وجود داشته باشد.

۲) زمانی‌که بین متغیرهای پیش‌بین و متغیر وابسته، همبستگی بالا وجود داشته باشد.

۳) زمانی‌که بین متغیرهای پیش‌بین، همبستگی پایین وجود داشته باشد.

۴) زمانی‌که بین متغیرهای پیش‌بین، همبستگی بالایی وجود داشته باشد.

۱۴۵- **نسبت بخت (Odds ratio) هنگامی از نظر آماری معنی‌دار است که فاصله اطمینان (Confidence interval) متناظر آن .....**

۱) عدد یک را شامل نشود ۲) عدد یک را شامل شود

۳) عدد صفر را شامل شود ۴) عدد صفر را شامل نشود

۱۴۶- **در تحلیل عاملی، چرخش واریماکس (Varimax) چه زمانی استفاده می‌شود؟**

۱) عوامل زمینه‌ای مستقل هستند. ۲) عوامل زمینه‌ای همبسته هستند.

۳) عوامل زمینه‌ای غیرمتعامد هستند. ۴) معیار Kaiser کمتر از ۰/۰۵ است.

۱۴۷- **کدام مورد، تعریف بهتری از یادگیری ماشین ارائه می‌کند؟**

۱) استفاده از رایانه برای شبیه‌سازی هوش انسان

۲) علم جمع‌آوری، ساماندهی و تحلیل مجموعه داده‌های بزرگ

۳) فرایند برنامه‌نویسی با استفاده از رایانه برای انجام وظایف خاص

۴) مطالعه الگوریتم‌های رایانه‌ای که به‌طور خودکار از طریق تجربه، بهبود می‌یابند.

۱۴۸- **استنباط بیزی (Bayesian inference) در احتمال و آمار، روشی برای کدام مورد است؟**

۱) برآورد احتمال یک رویداد براساس دانش قبلی و شواهد جدید

۲) محاسبه متوسط مقدار یک مجموعه داده پیچیده

۳) آزمون معنی‌داری یک فرضیه

۴) ترسیم توزیع داده‌ها

۱۴۹- **براساس جدول رگرسیون خطی زیر، برآورد مقدار y برای فردی با مقدار $x_1 = ۲$ و $x_2 = ۰/۵$، کدام است؟**

	B	Std. Error	Beta	t	Sig
Constant	۳۰۷/۹۵۵	۵/۲۶۹		۵۸/۴۴۶	۰/۰۰۰
X_1	۲۲/۲۳۵	۴/۰۸۶	۰/۱۷۱	۵/۴۴۲	۰/۰۰۰
X_2	۶۱/۳۸۵	۲/۶۶۷	۰/۷۲۲	۲۳۰۱۴	۰/۰۰۰

۱) ۷۵/۱۶۲ ۲) ۸۳/۶۲

۳) ۳۸۳/۱۱۷۵ ۴) ۳۹۱/۵۷۵

۱۵۰- **کدام‌یک از الگوریتم‌های یادگیری ماشین، در دسته یادگیری بدون نظارت (Unsupervised learning) قرار می‌گیرد؟**

۱) درخت‌های تصمیم‌گیری ۲) خوشه‌بندی K-means

۳) رگرسیون خطی ۴) جنگل تصادفی

۱۵۱- **کدام روش نمونه‌گیری، نوعی نمونه‌گیری غیراحتمالی است که در آن، واحدهایی که قرار است مشاهده شوند، بر پایه قضاوت محقق درباره این‌که کدام‌یک از واحدها سودمندتر و معرف‌ترند، انتخاب می‌شوند؟**

۱) نظام‌مند ۲) سیستماتیک ۳) گلوله‌برفی ۴) هدفمند

Telegram: @uni_k

www.konkur.in

۱۵۲- درخصوص رعایت مسائل اخلاقی در تحقیقات کیفی، کدام مورد درست است؟

۱) محرمانگی در این نوع تحقیقات، امری الزامی نیست.

۲) انتخاب نقل‌قول‌ها در مصاحبه، از حقوق محقق است.

۳) باید به شرکت‌کنندگان درخصوص ناشناس ماندن اطمینان داده شود.

۴) در مصاحبه‌های عمیق، محقق می‌تواند نظرات، باورها و عقاید مصاحبه‌شونده را به چالش بکشد.

۱۵۳- طرحی که در دو مقطع زمانی مختلف، گروه‌های متفاوتی از افراد مورد بررسی قرار می‌گیرند، کدام است؟

۱) پانل ۲) شبه‌پانل

۳) همبستگی طولی ۴) مطالعه طولی واپس‌نگر

۱۵۴- در کدام روش، پژوهشگران از داده‌های کمّی و کیفی برای پاسخگویی به سؤال یا مجموعه‌ای از سؤال‌ها بهره می‌گیرند؟

۱) آمیخته ۲) پیمایشی

۳) داده‌بنیاد ۴) نشانه‌شناسی

۱۵۵- کدام‌یک از شیوه‌های نمونه‌گیری زیر، «غیراحتمالی» هستند؟

۱) منظم ۲) گلوله‌برفی ۳) طبقه‌ای ۴) خوشه‌ای

۱۵۶- ترتیب و توالی، در کدام‌یک از موارد زیر درست است؟

۱) اصل ـ قانون ـ فرضیه ـ نظریه ۲) قانون ـ اصل ـ نظریه ـ فرضیه

۳) فرضیه ـ نظریه ـ قانون ـ اصل ۴) فرضیه ـ نظریه ـ اصل ـ قانون

۱۵۷- منظور از روایی یا اعتبار چیست؟

۱) سنجش صحیح متغیرها و تکرارپذیری نتایج تحقیق ۲) انتخاب صحیح ابزار سنجش و متغیرهای تحقیق

۳) تکرارپذیری نتایج تحقیق ۴) بی‌نقص بودن فرایند نمونه‌گیری

۱۵۸- کدام مورد، درخصوص روش مشاهده میدانی درست است؟

۱) هزینه انجام مطالعات میدانی بسیار زیاد است.

۲) داده‌های حاصل از پژوهش میدانی غنی نیست.

۳) از برداشت ذهنی و قضاوت پژوهشگر تأثیر می‌پذیرد.

۴) داده‌های حاصل از مشاهده میدانی، با مشکل تعمیم روبه‌رو نیستند.

۱۵۹- محتوای کدام عبارت، در مورد «پایایی» درست است؟

۱) پایایی دلالت بر این امر دارد که آیا فن خاصی، در کاربردهای متعدد با هدف مشابه به نتایج یکسانی می‌رسد.

۲) اگر فقط یک مشاهده‌گر، منبع جمع‌آوری داده‌ها باشد، پایایی تحقیق قطعی است.

۳) پایایی در تحقیقات کیفی، قابل برآورد نیست.

۴) پایایی، صحت تحقیق را تضمین می‌کند.

۱۶۰- نظریه‌آزمایی، شامل کدام‌یک از امور زیر است؟

۱) انسجام‌بخشی درونی به نظریه ۲) استدلال نظری قضایای مفهومی

۳) ارتباط منطقی بین قضایای نظریه ۴) سنجش انطباق نظریه با واقعیت

Telegram: @uni_k

www.konkur.in

Telegram: @uni_k